□ 反対（鏡文字）数字探し

0 ～ 9 までの数字のうち無いものはどれでしょうか？
なるべく早く答えましょう。

問題 1

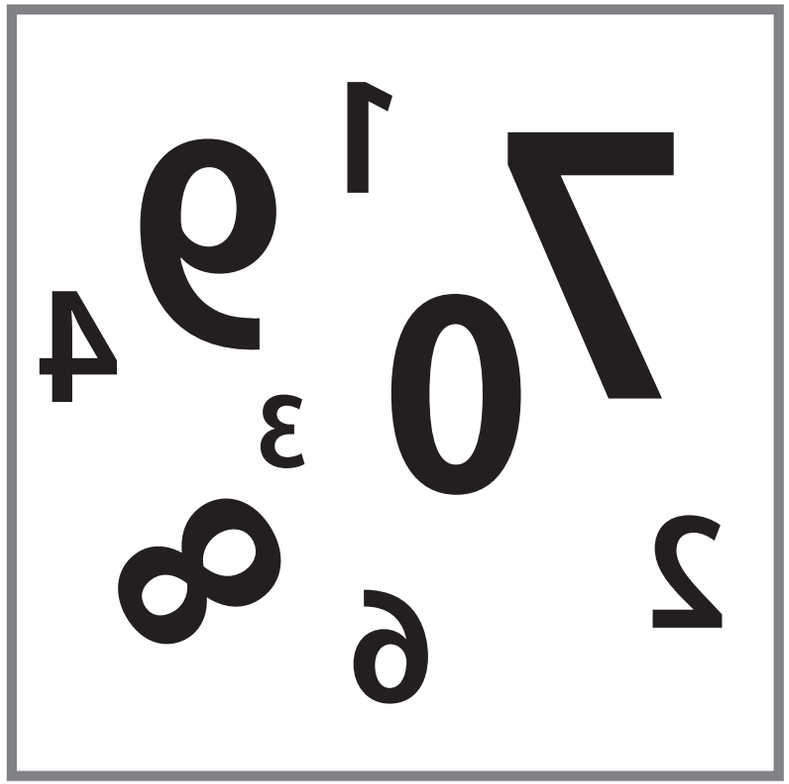

問題 2

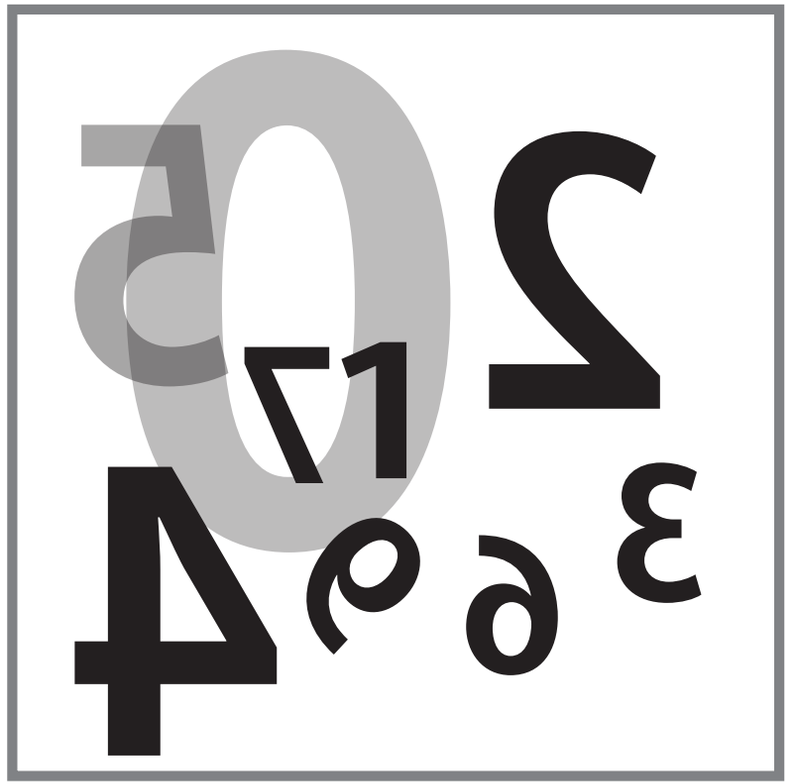

日付　　年　　月　　日　名前

時間の記録　　分　　秒

□ 反対（鏡文字）数字探し

0～9までの数字のうち無いものはどれでしょうか？
なるべく早く答えましょう。

問題3

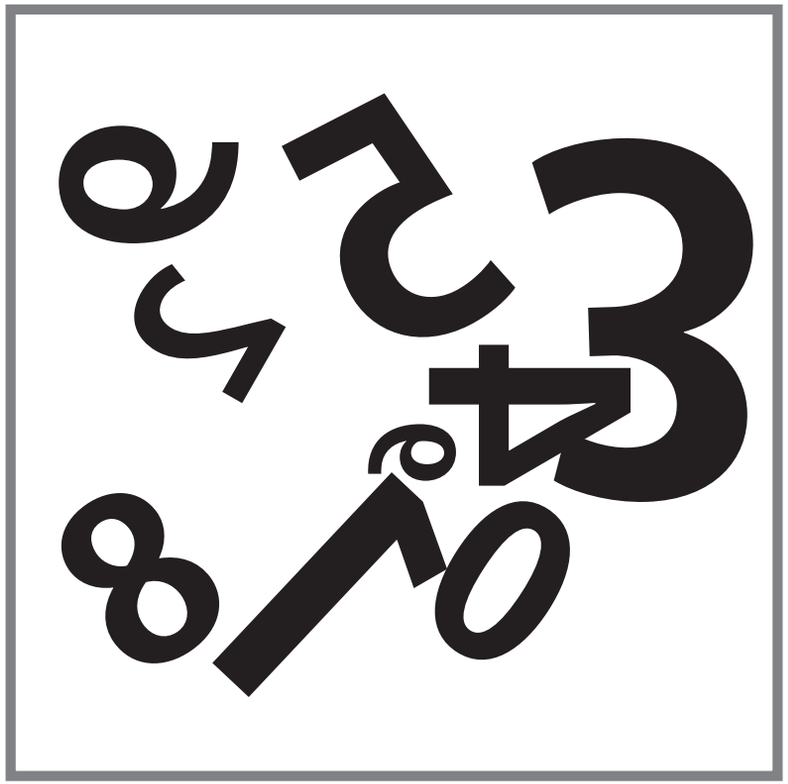

問題4

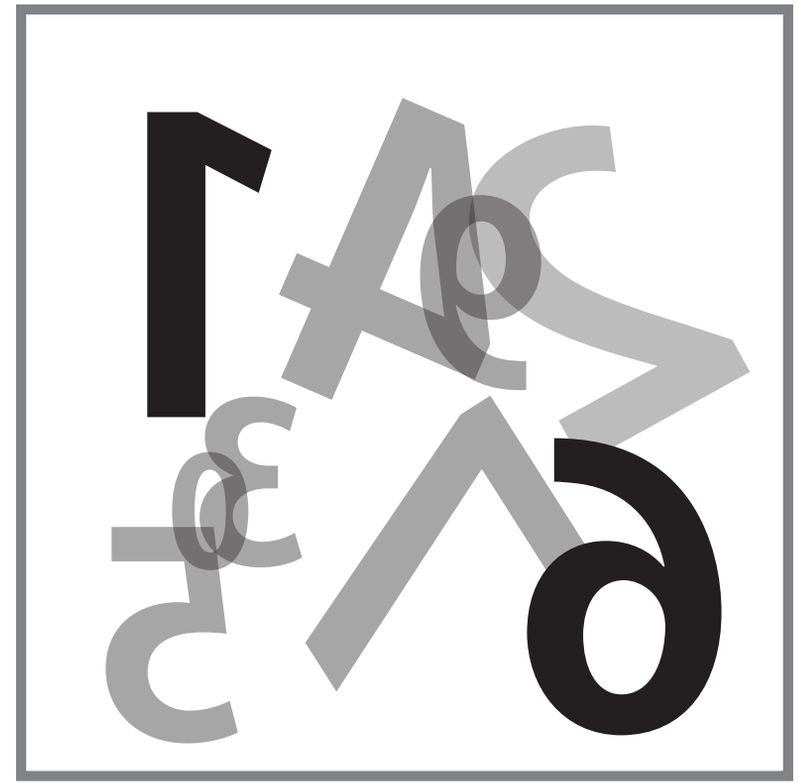

日付　　年　　月　　日　名前

時間の記録　　分　　秒

□ 反対（鏡文字）数字探し

0～9までの数字のうち無いものはどれでしょうか？
なるべく早く答えましょう。

問題5

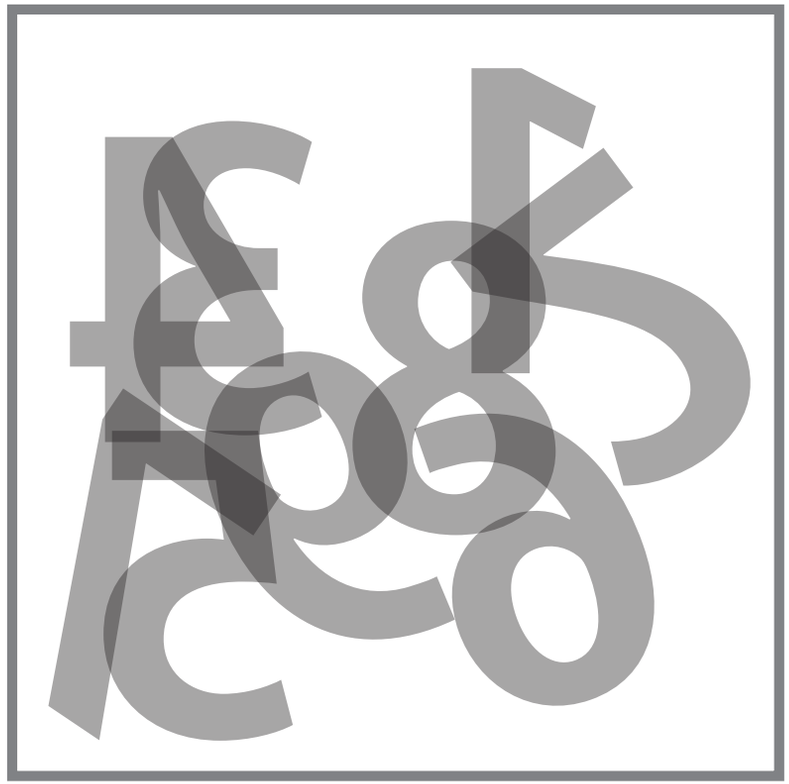

問題6

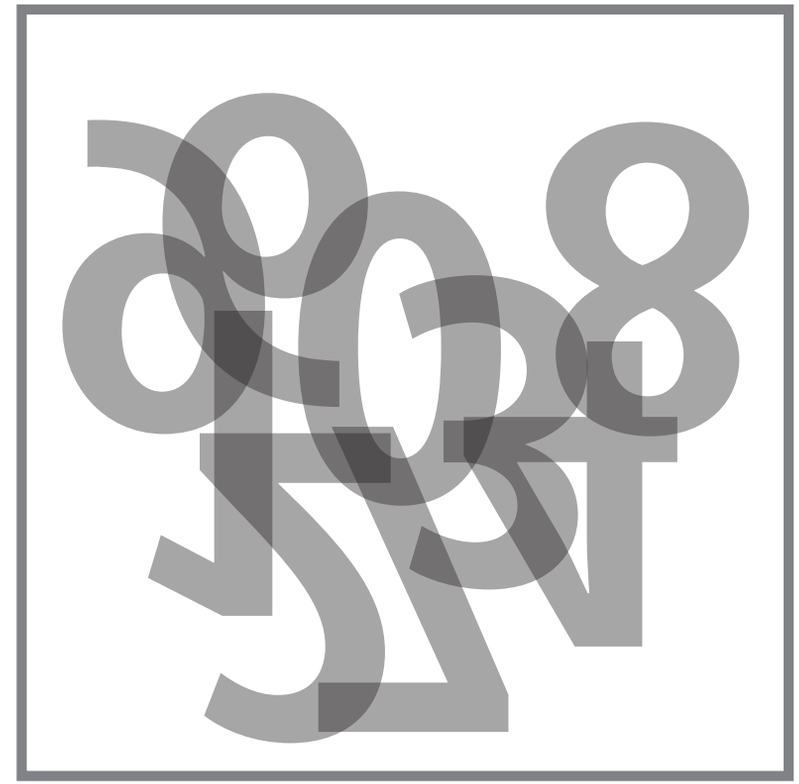

日付　　年　　月　　日　名前

時間の記録　　分　　秒

解答

解答

問題１・・・ 5

問題２・・・ 8

問題３・・・ 7

問題４・・・ 8

問題５・・・ 0

問題６・・・ 5