キッズ プリント

□ すうじ さがし

問題 No.1

0～9までの数字のうち無いものはどれでしょうか？
なるべく早く答えましょう。

問題 1

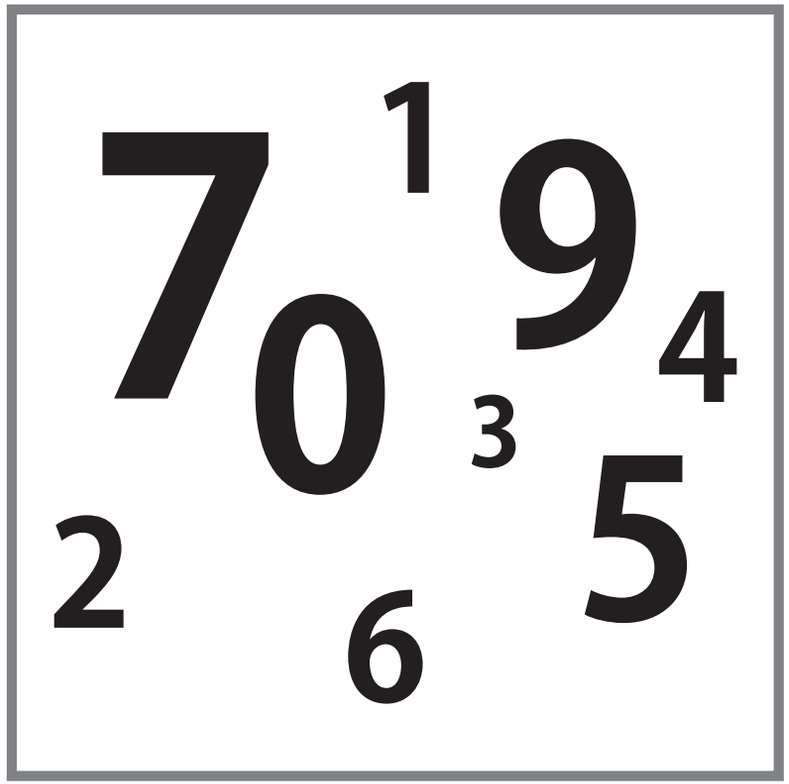

問題 2

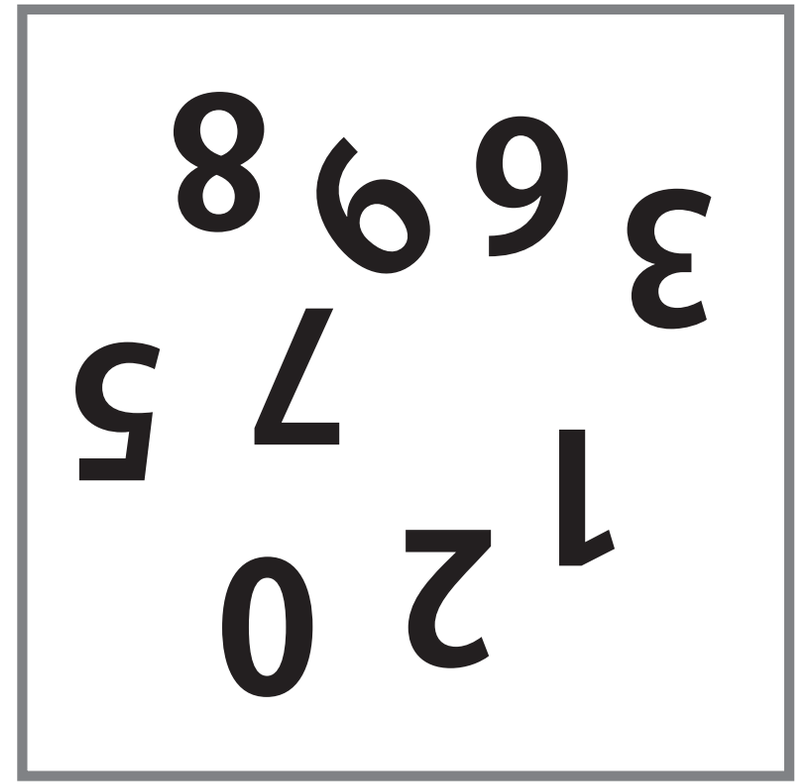

ねん　がつ　にち　　なまえ

じかんの きろく　分　秒

オリガミ キッズ
ORIGAMI KIDS
https://origamijapan.net/abc/

□ すうじ さがし

0 ～ 9 までの数字のうち無いものはどれでしょうか？
なるべく早く答えましょう。

問題 3

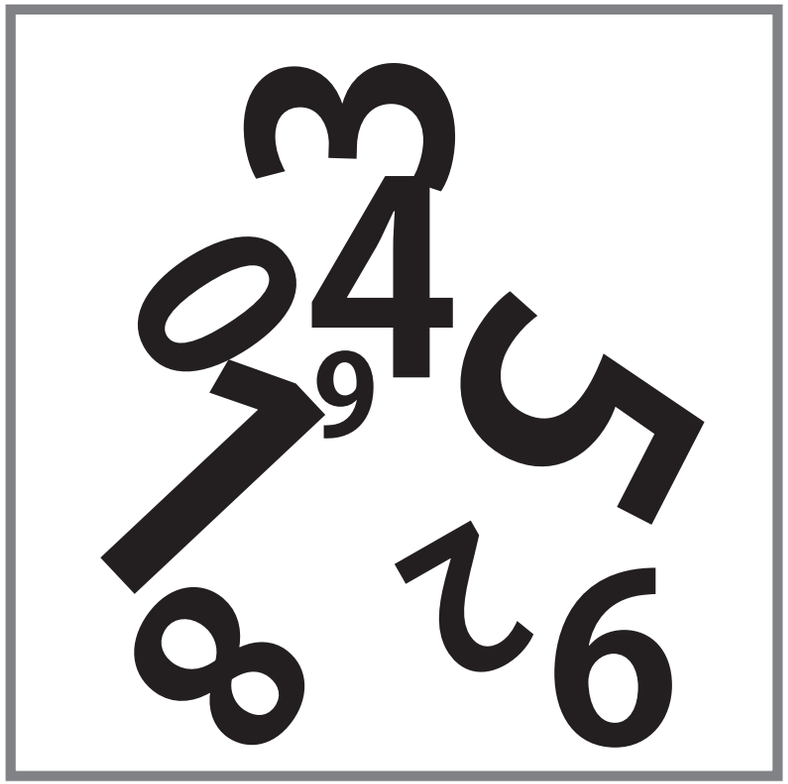

問題 4

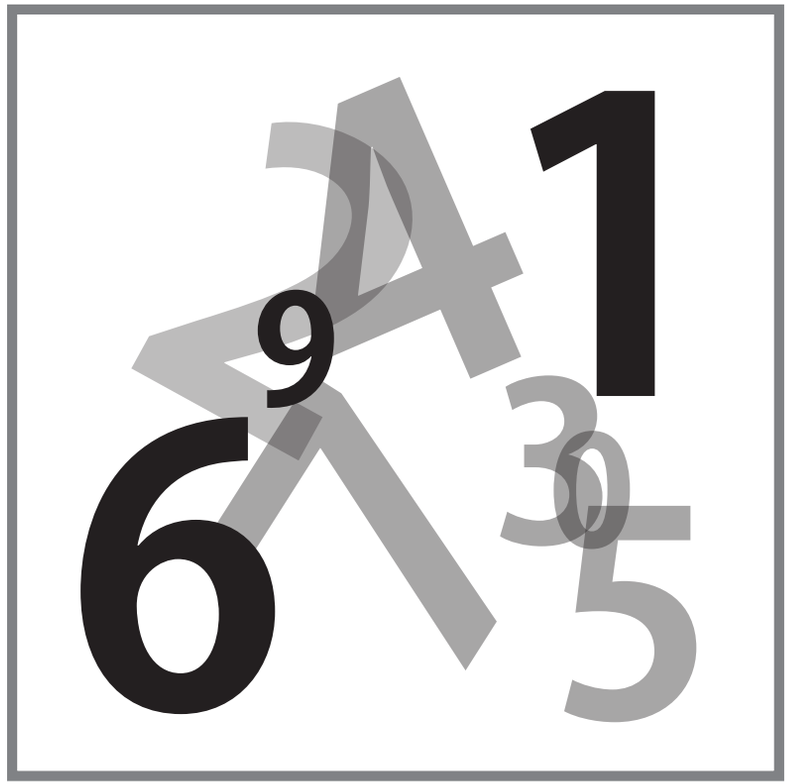

ねん　がつ　にち　　なまえ

じかんの きろく　分　秒

□すうじさがし

0～9までの数字のうち無いものはどれでしょうか？
なるべく早く答えましょう。

問題5

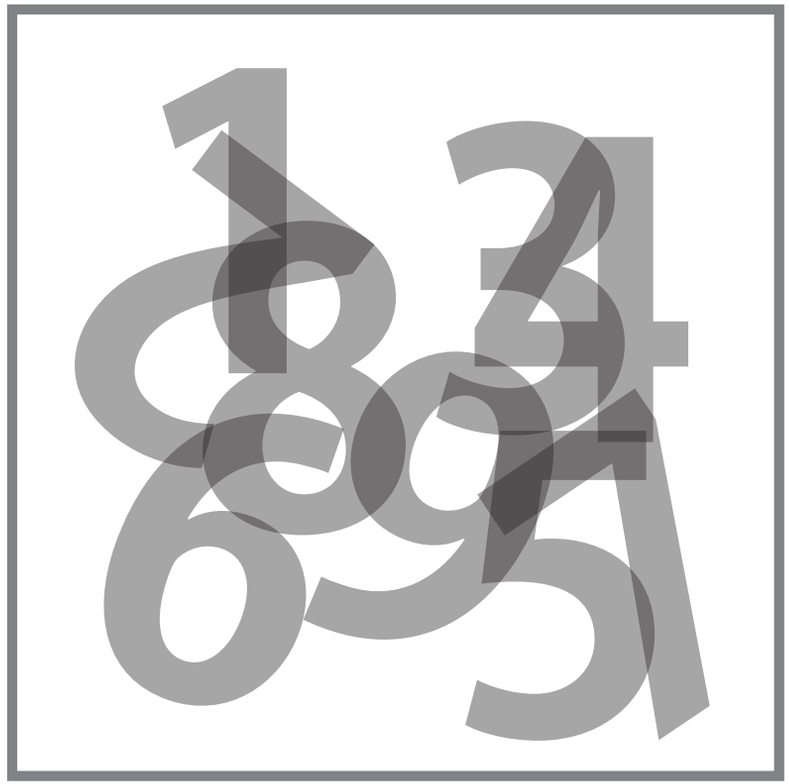

問題6

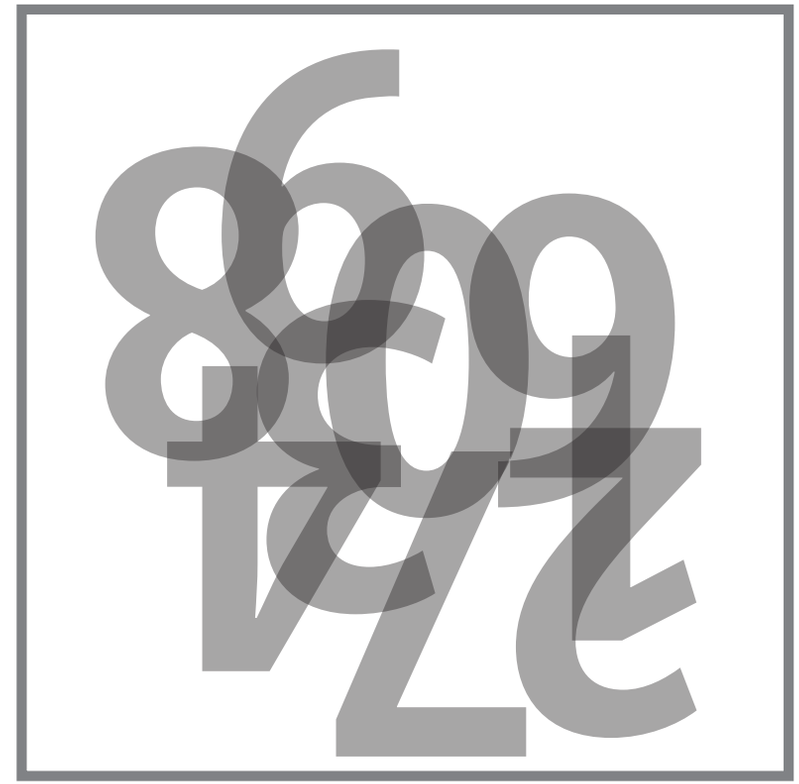

ねん　がつ　にち　なまえ

じかんの きろく　分　秒

解答

解答

問題 1 ・・・ 8

問題 2 ・・・ 4

問題 3 ・・・ 7

問題 4 ・・・ 8

問題 5 ・・・ 0

問題 6 ・・・ 5